Corrections

Exemple : un manteau blanc → Groupe du nom : singulier / pluriel

une/la robe verte/courte → Groupe du nom : singulier / pluriel

les chaussettes longues → Groupe du nom : singulier / pluriel

des gants chauds → Groupe du nom : singulier / pluriel

un bonnet/blouson vert → Groupe du nom : singulier / pluriel

une/la chemise verte/courte → Groupe du nom : singulier / pluriel

le bonnet/blouson chaud → Groupe du nom : singulier / pluriel

la un une des	blouson bonnet chaussettes	chaud chauds courte longues verte

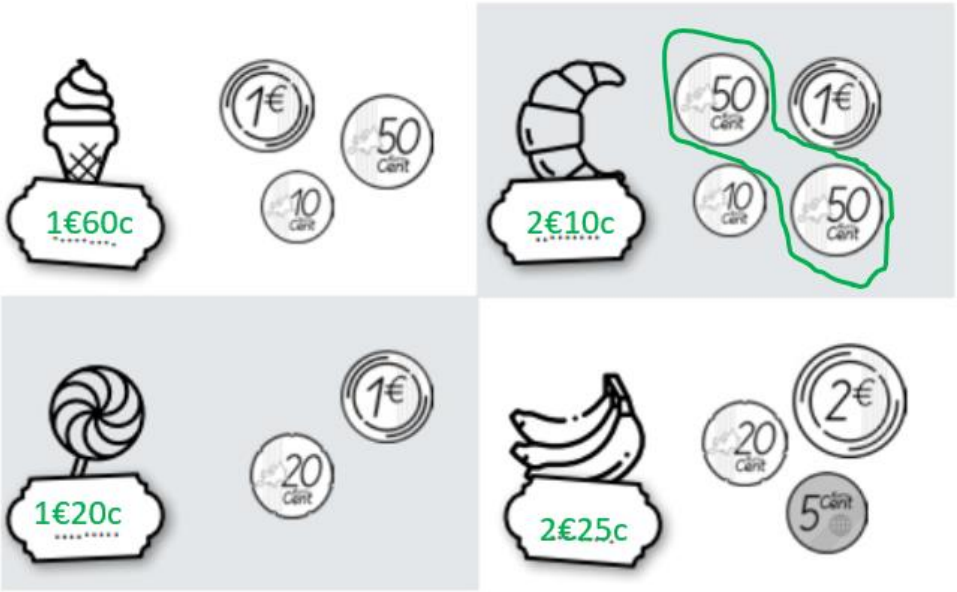

- Calcule le prix de chaque objet et complète l'étiquette.

1 -

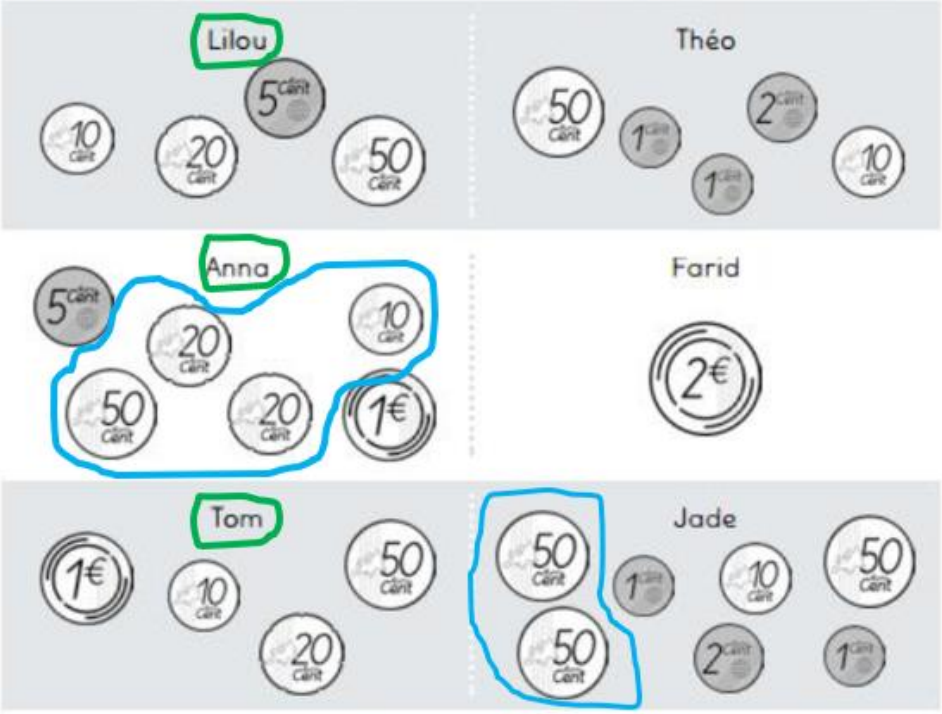

Dans chaque ligne, entoure le prénom de l'enfant qui a la plus grosse somme d'argent.

2 -

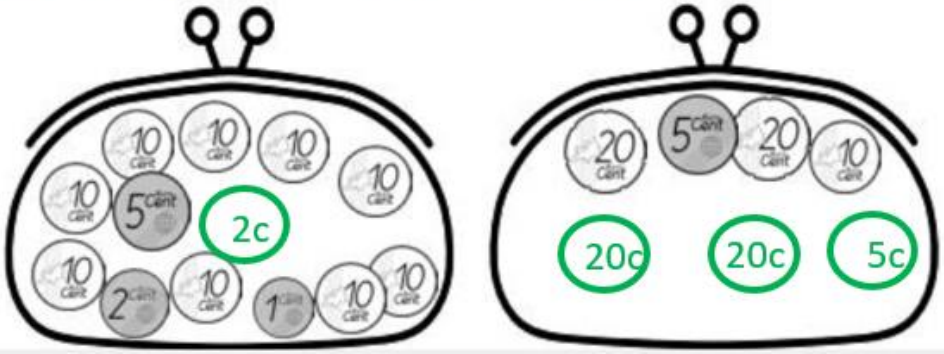

Dessine les pièces qui manquent pour avoir à chaque fois un euro.

1 - Tom achète un gâteau à 1€ 40 c et 3 bonbons qui coutent 20 c chacun.
Combien Tom dépense-t-il ?

Somme à dépenser pour les 3 bonbons: 3 x 20 = 60 c

Somme à dépenser en tout: 1€40c + 60c= 1€+ 100c=2€

Tom va dépenser 2€.

2 - Mila achète un magazine à 3€ 25c. Elle paie avec un billet de 5€.
Combien la marchande lui rendra-t-elle ?

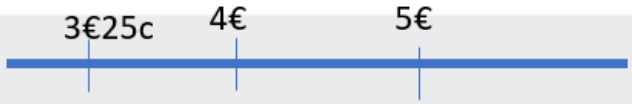

3€25 pour aller à 4€: il faut chercher ce qui manque à 25 c pour faire 100c → 100 – 25 = 75c
Comme Mila avait donné 5€, la marchande va encore lui rendre 1€.

La marchande va donc redonner 1€75c à Mila.